Escuela Básica Particular N° 1650- Miravalle
Pablo Neruda # 1921 Peñalolén -Tel:722910374
E- Email:colegiomiravalle1650@gmail.com
Docente: Romilio Chandía

Guía de Trabajo N°1, Matemáticas, 1º BÁSICO.
"Adición y sustracción".

Nombre : _____
Curso : _____
Fecha : _____/_____/_____

OA 9.-Demostrar que comprenden la adición y la sustracción de números del 0 al 20 progresivamente, de 0 a 5, de 6 a 10, de 11 a 20 con dos sumandos:

Desempeño1. Representan adiciones y sustracciones con material concreto, de manera pictórica y simbólica en el ámbito de 0 a 5

Al final de la guía los estudiantes serán capaces de adicionar con ayuda de la recta numérica en el ámbito 0 - 5

1.

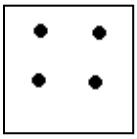

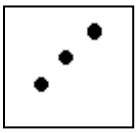

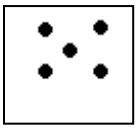

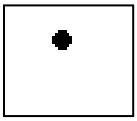

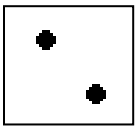

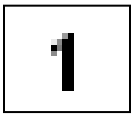

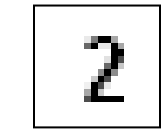

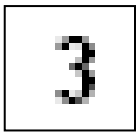

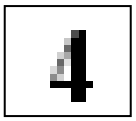

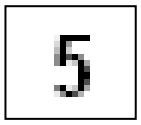

Relaciona con una línea la tarjeta con punto y el número que corresponda

2.

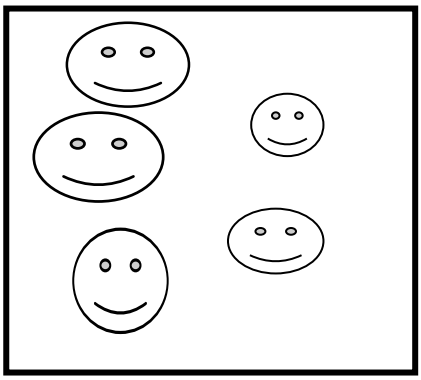

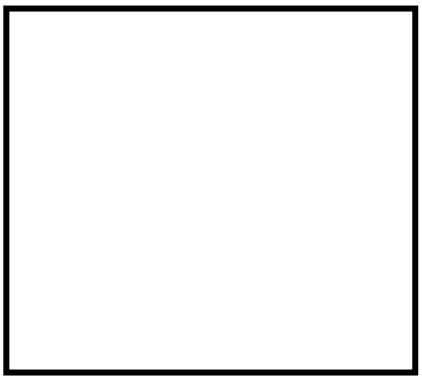

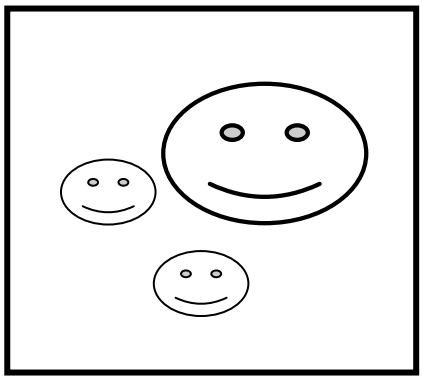

Marca con X la tarjeta que contiene ninguna cara, la que no tiene caras, la que está <u>vacía</u>

3.

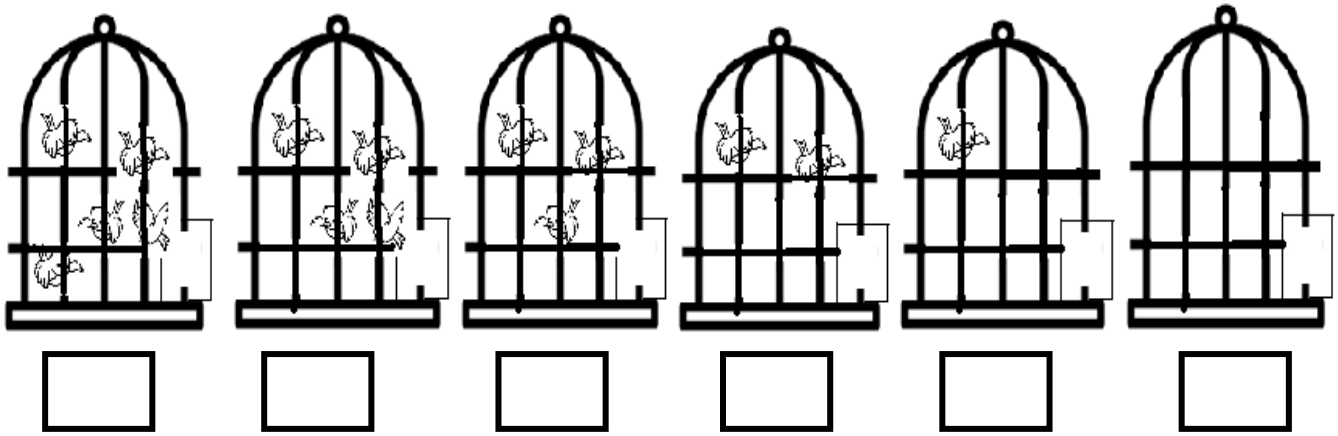

Cuenta los pájaros y pone un número a cada jaula, <u>pone un 0 a jaula la sin pájaros.</u>
Observa, los pájaros se escapan uno cada vez, cuando se vuela el último, la jaula queda <u>vacía</u>

4.

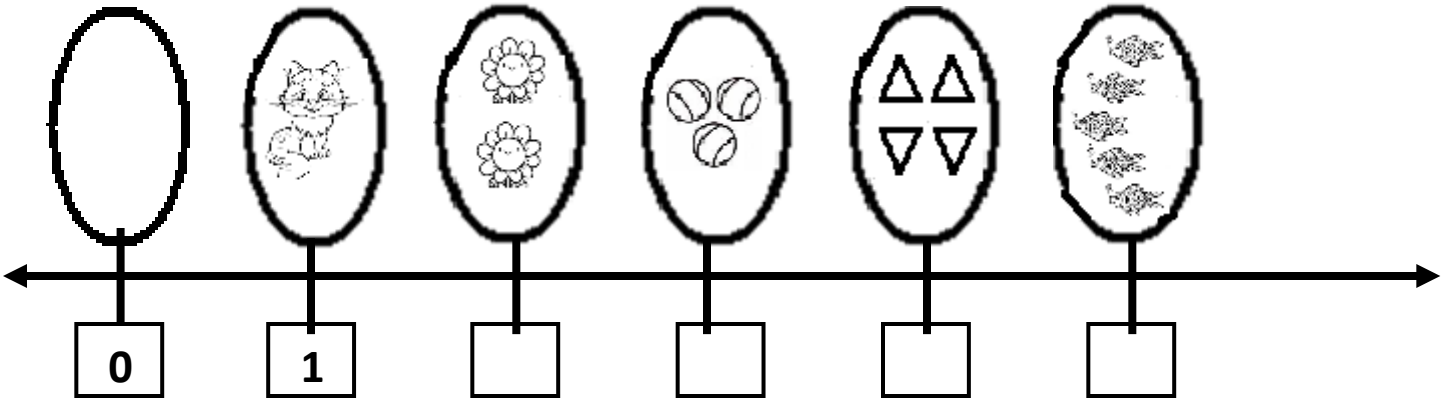

Completa esta recta numérica con los números que faltan.

¿Por qué habrá un cero en la primera?

5.

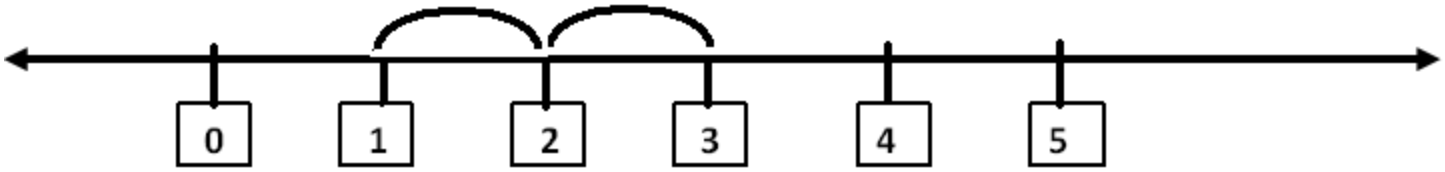

Usaremos la recta numérica para sumar, entonces avanzaremos contando hacia la derecha

1 + 2 = ☐

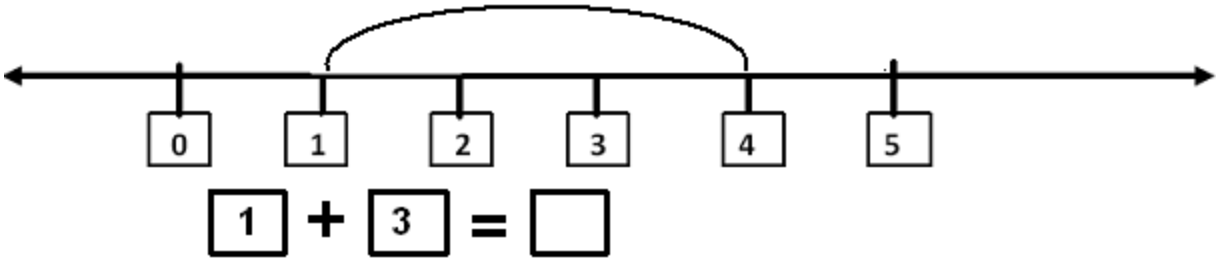

Pones el dedo sobre el 1 y avanzas hacia la derecha 2 saltos ¿En qué número caes?
Ese es el resultado !!!

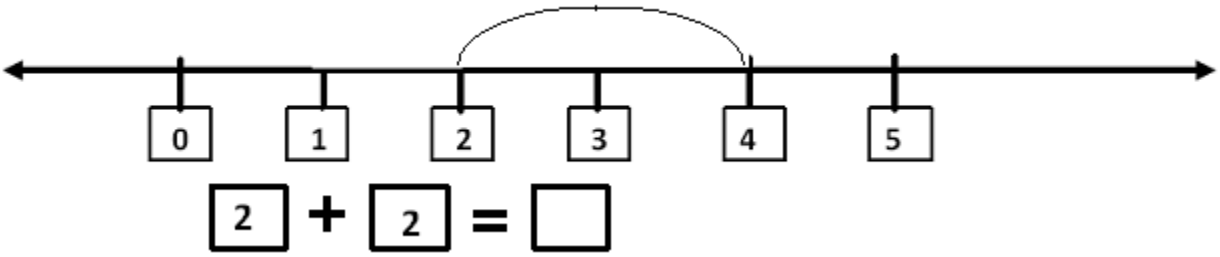

Pones el dedo en el 1 y avanzas 3 saltos a la derecha ¿En qué número caes? Ese es el resultado !!!

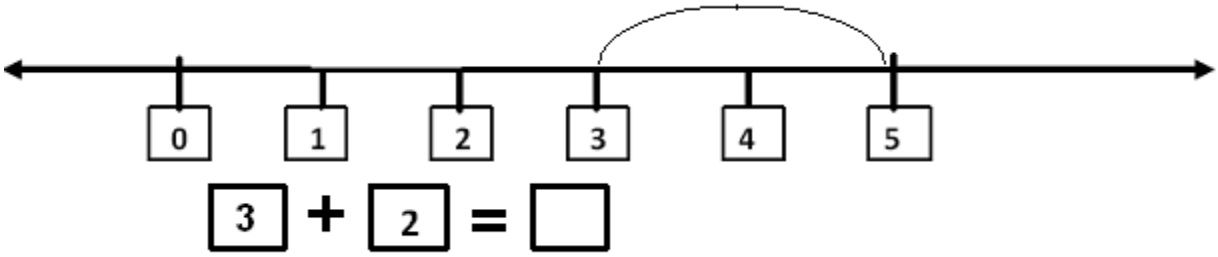

Pones el dedo en el 2 y cuentas 2 a la derecha ¿En qué número caes? Ese es el resultado !!!

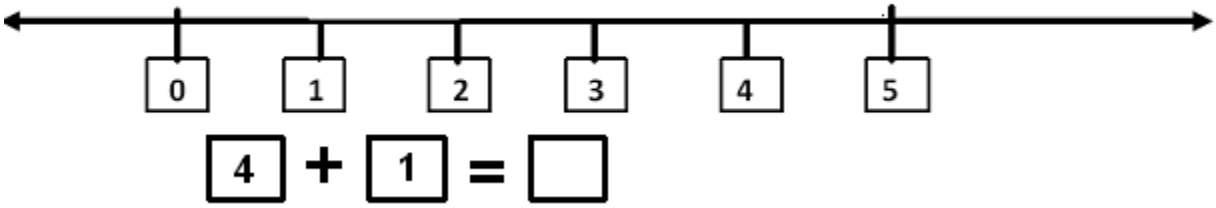

Pones el dedo en el 3 y cuentas 2 a la derecha ¿En qué número caes? Ese es el resultado !!!

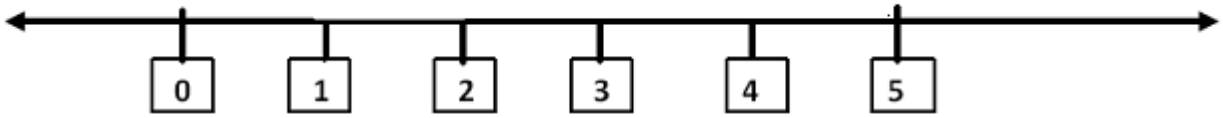

Pones el dedo en el 4 y cuentas 1 a la derecha ¿En qué número caes? Ese es el resultado !!!

$\boxed{0} + \boxed{3} = \boxed{}$

Pones el dedo en el 0 y cuentas 3 a la derecha ¿En qué número caes? Ese es el resultado !!!

Pauta de Corrección para Guía de Apoyo Nº 1 Primero Básico

1.

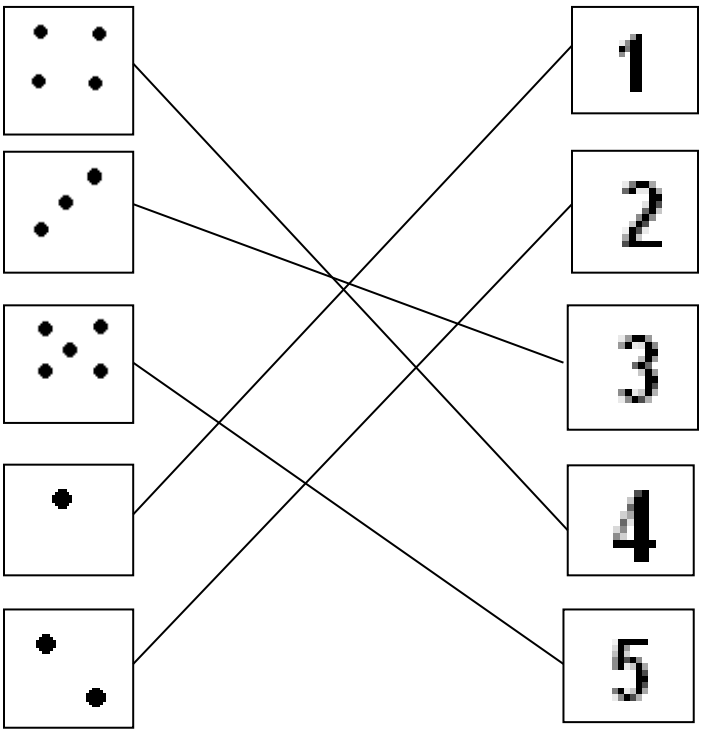

Relaciona con una línea la tarjeta con punto y el número que corresponda

2.

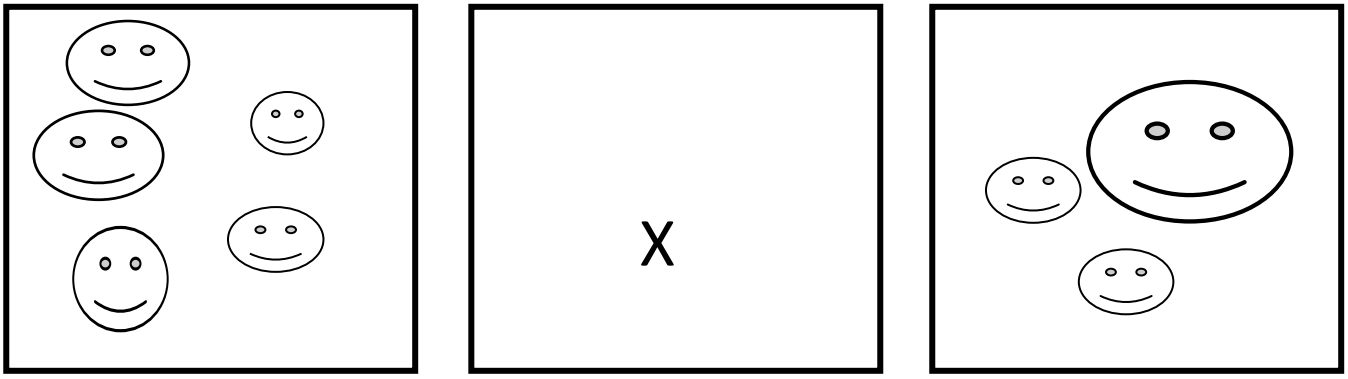

Marca con X la tarjeta que contiene ninguna cara, la que no tiene caras, la que está <u>vacía</u>

3.

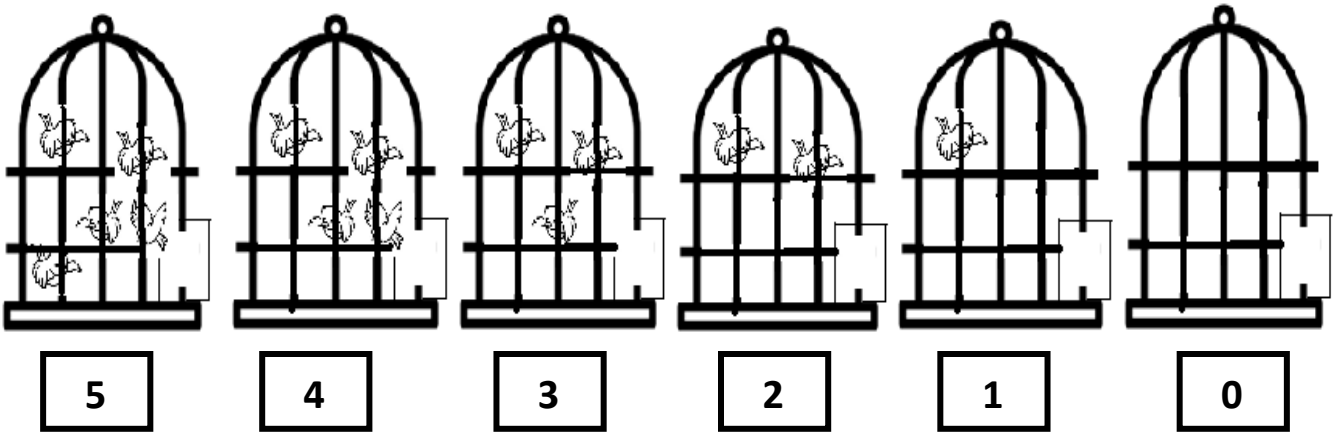

Cuenta los pájaros y pone un número a cada jaula, <u>pone un 0 a jaula la sin pájaros.</u>

4.

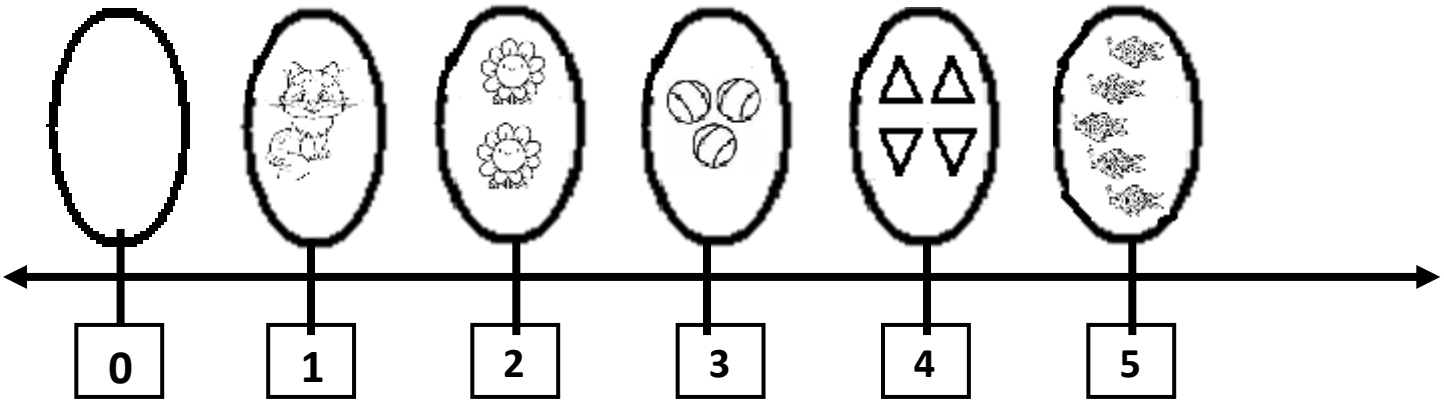

Completa esta recta numérica con los números que faltan.

¿Por qué habrá un cero en la primera? **Porque no contiene nada, está vacía**

5.

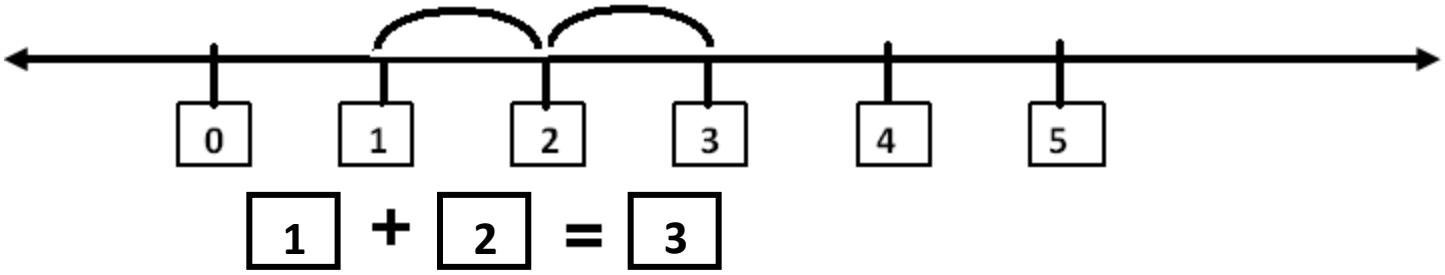

Usaremos la recta numérica para sumar, entonces avanzaremos contando hacia la derecha

4

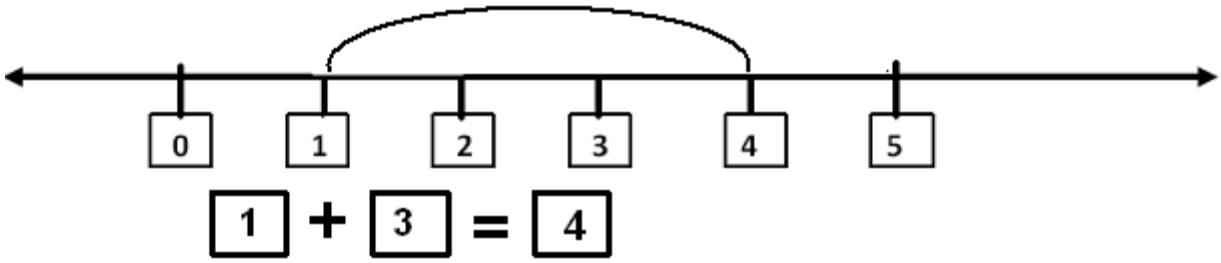

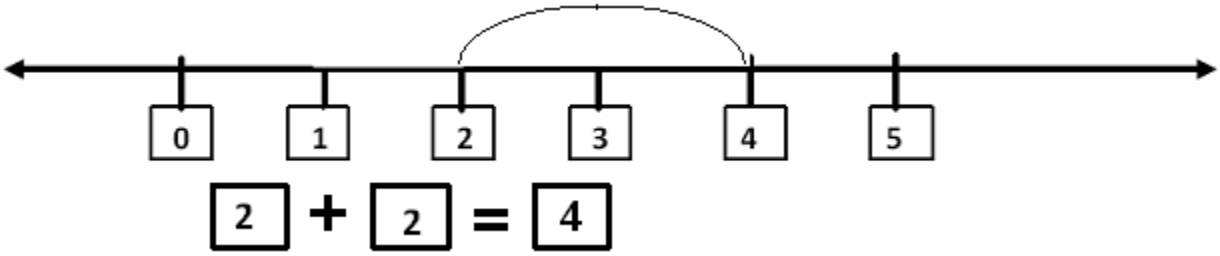

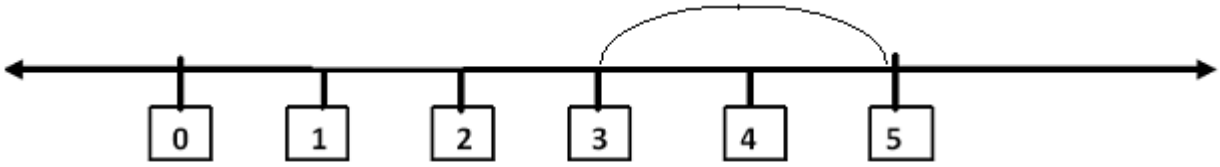

$\boxed{3} + \boxed{2} = \boxed{5}$

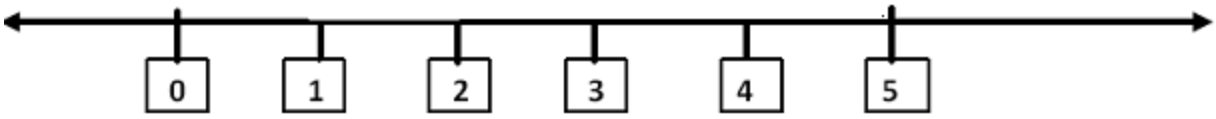

$\boxed{4} + \boxed{1} = \boxed{5}$

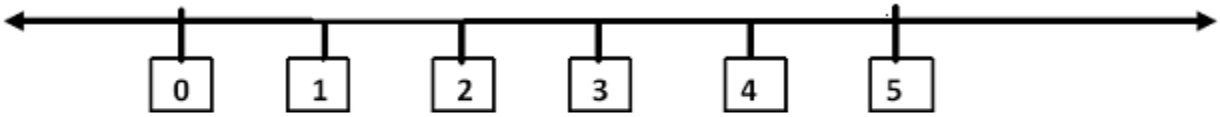

$\boxed{0} + \boxed{3} = \boxed{3}$